1. W konstrukcji ostoi **nie ma** **(1 pkt)**
   A) poprzecznic
   B) czołownic
   C) ukośnic
   D) kłonic

2.

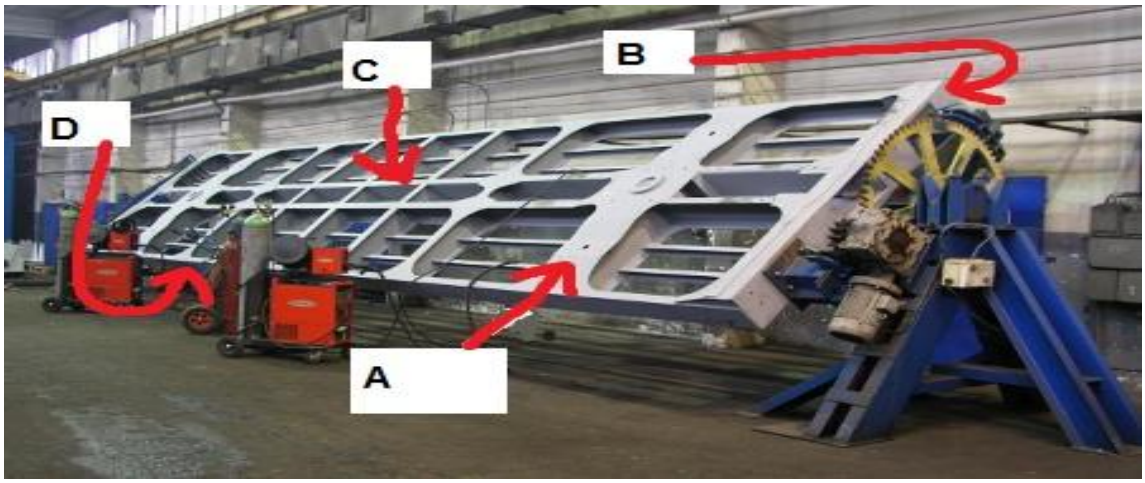

Belka skrętowa na poniższym rysunku jest oznaczona literą **(1 pkt)**
   A) A
   B) B
   C) C
   D) D

3.

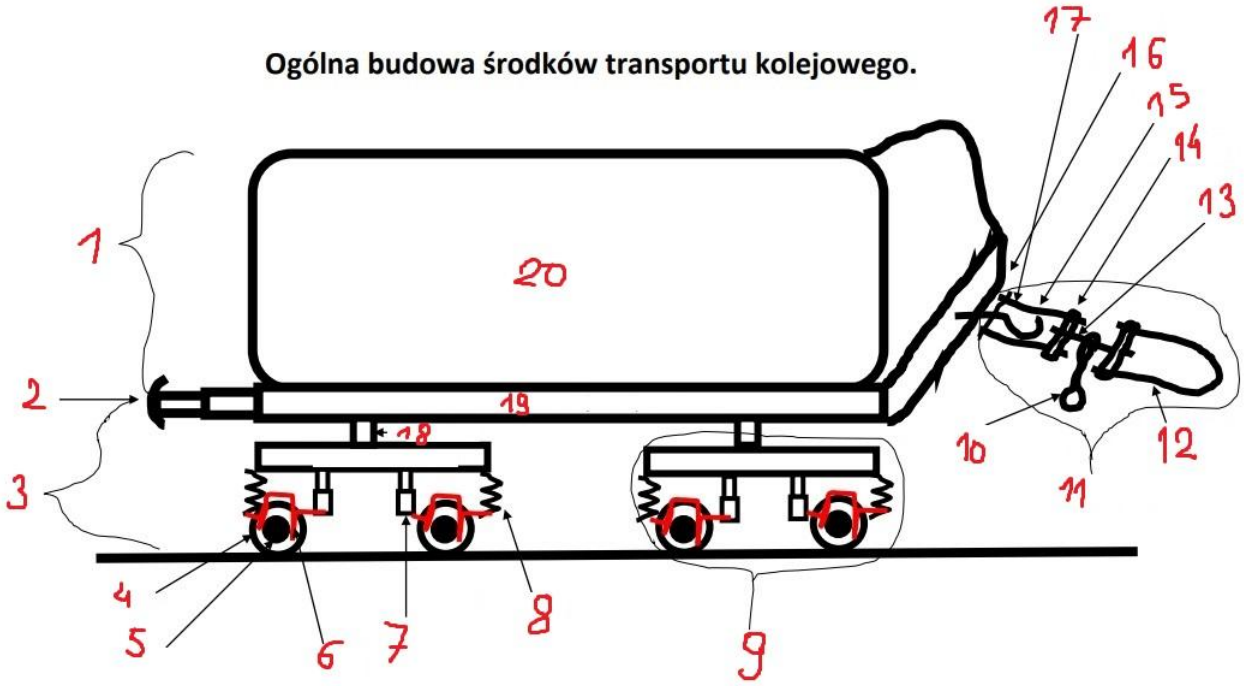

Napisz nazwy odpowiednio ponumerowanych elementów na poniższym rysunku. **(20 pkt)**

4.

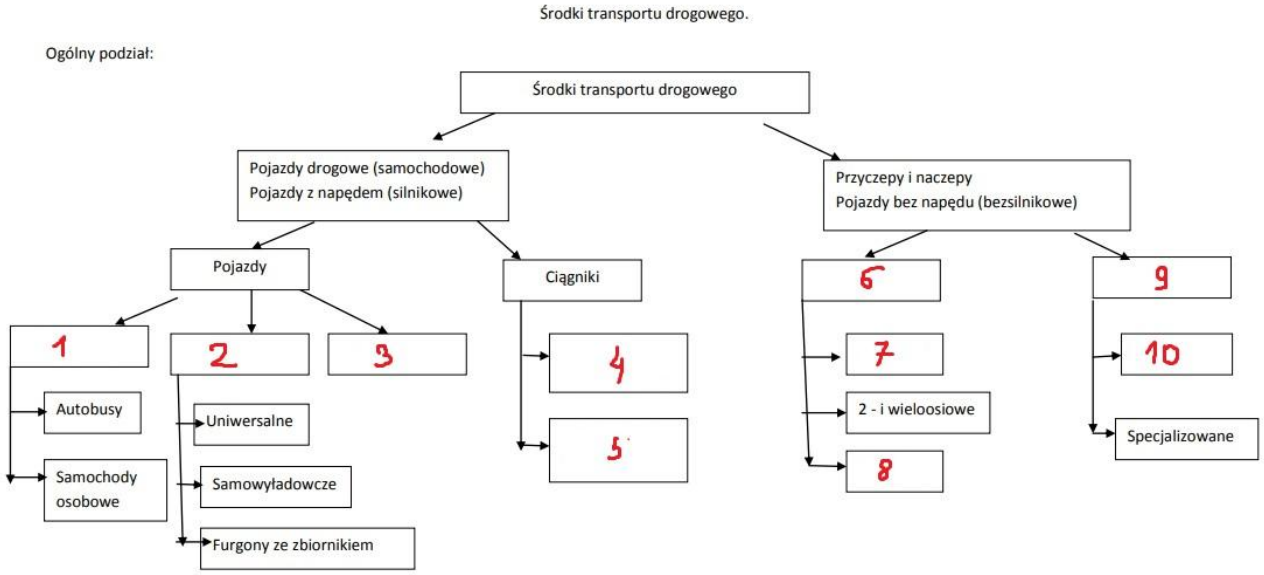

Napisz dla odpowiednio ponumerowanych elementów na rysunku poniższym jakie rodzaje pojazdów powinny być wpisane. **(10 pkt)**

5. Wymień 1 przykładowy parametr techniczno-eksploatacyjny dla środków transportu samochodowego, jego jednostkę fizyczną i jakie jest jego znaczenie techniczne i eksploatacyjne. **(8 pkt)**